Matematické schopnosti 4

Pripravila: Mgr. Katarína Adamovičová, Školský špeciálny pedagóg

Najvyšší strom vyfarbi zelenou. Najnižší strom vyfarbi žltou

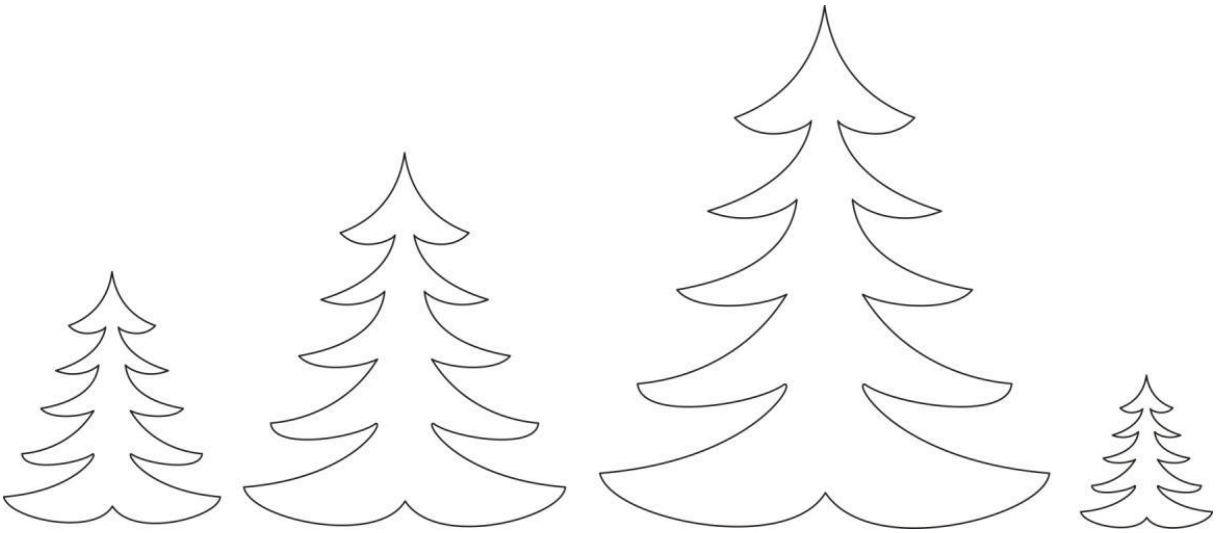

Ukáž, čoho je na obrázkoch najviac a čoho je najmenej

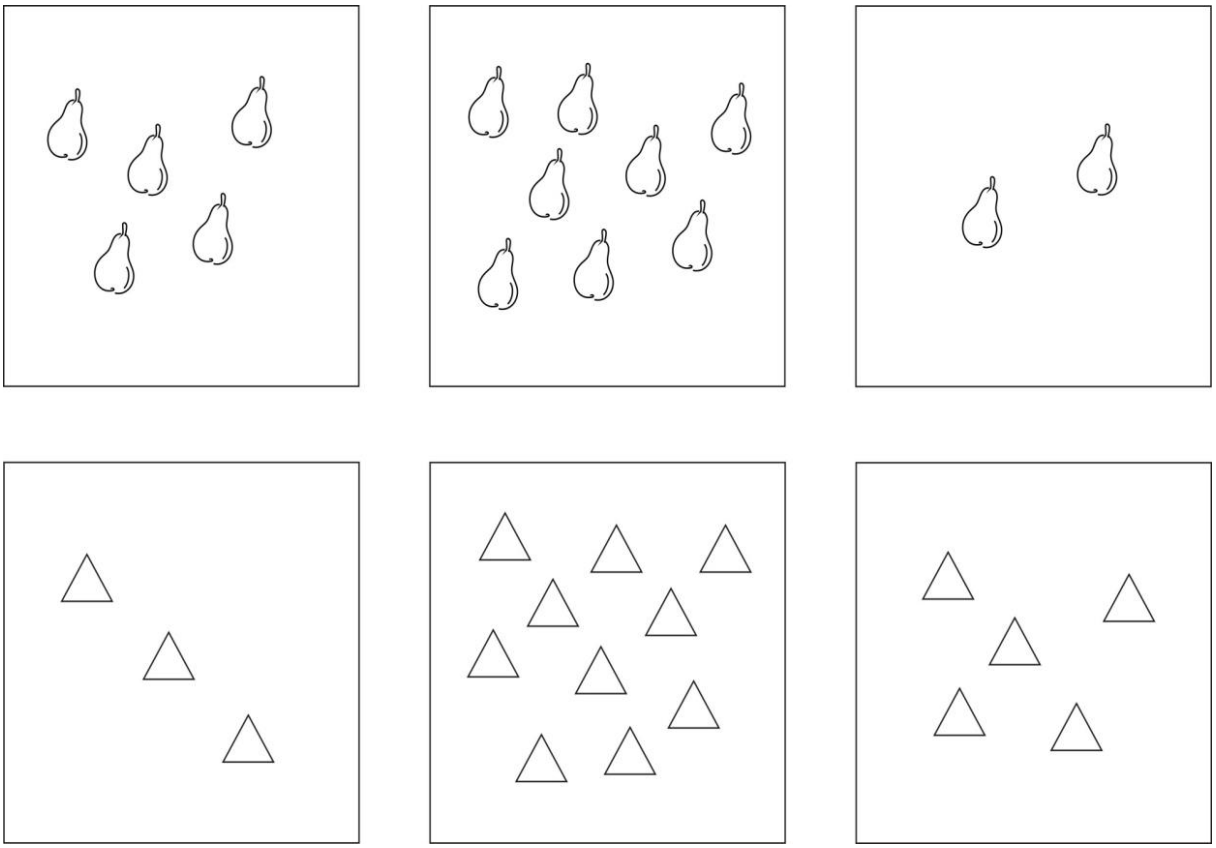

Ukáž, ktorý obrázok je prvý v poradí, tretí v poradí, posledný

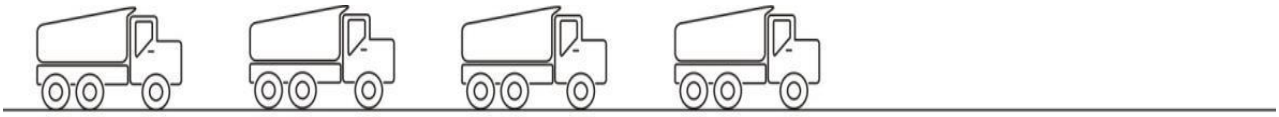

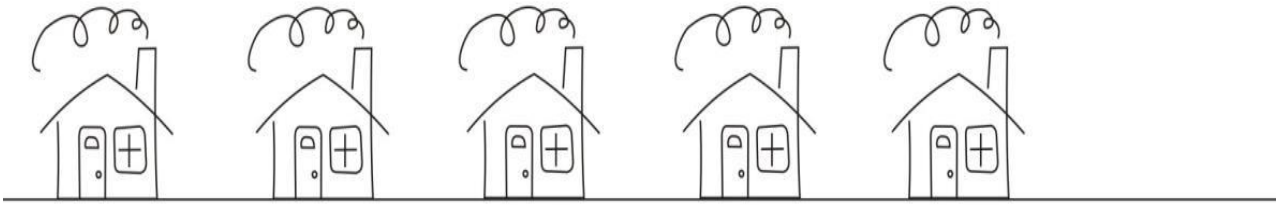

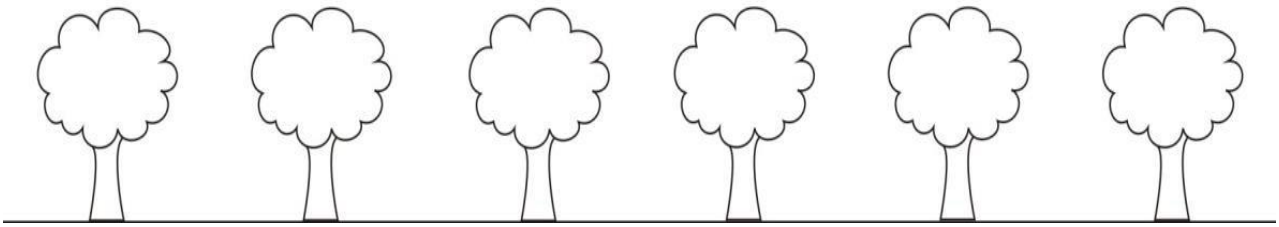

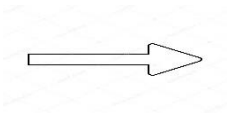

Zdroj:
ŠILONOVÁ, Viera a kol., 2018, *Manuál k stimulačnému programu*. Metodicko-pedagogické centrum